54 Wykonaj działania i połącz zwierzęta z ich śladami.

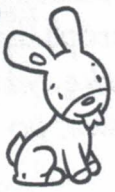

A

16 + 13 = ...

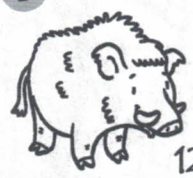

B

12 + 27 = ...

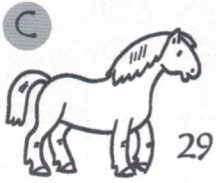

C

29 - 12 = ...

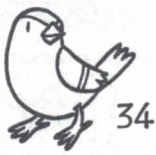

D

34 - 16 = ...

1

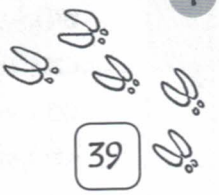

2

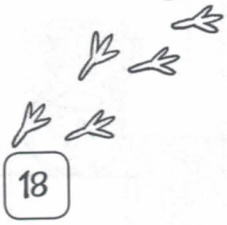

3

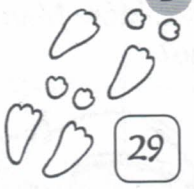

4

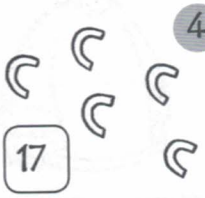

55

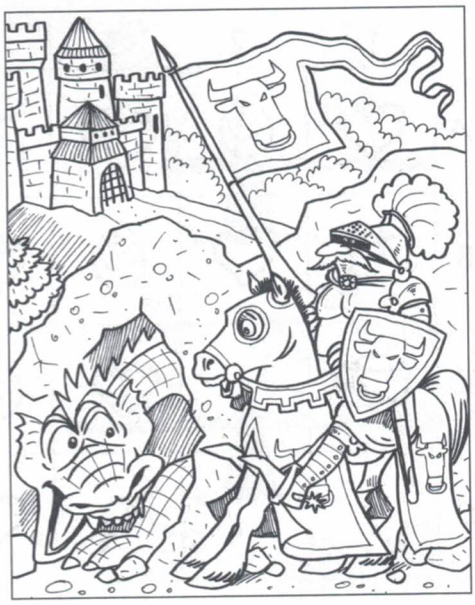

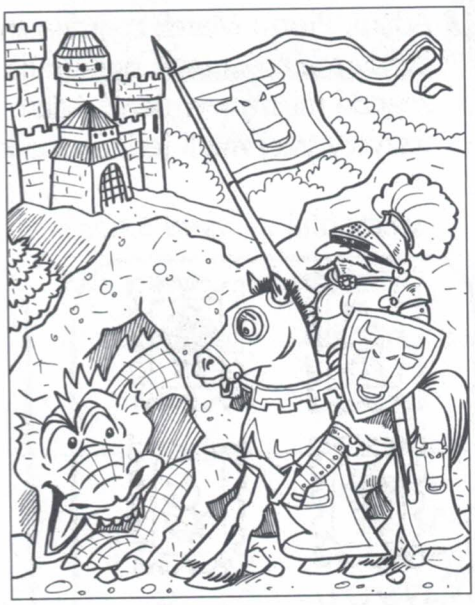

Znajdź 5 różnic między obrazkami.

56 Z której siatki można zrobić taką samą kostkę?

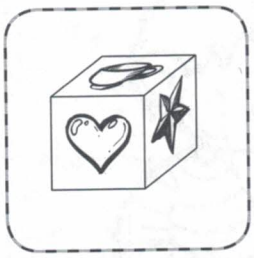

A

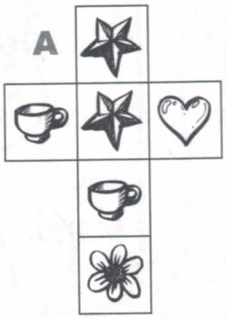

B

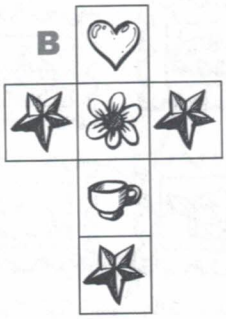

C

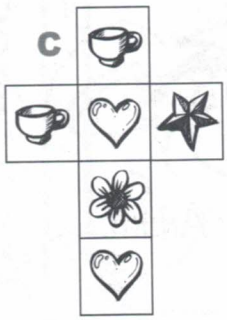

D

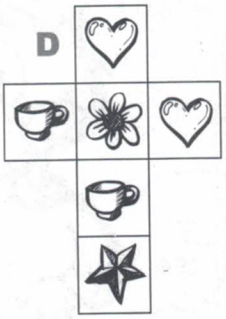